MASSE	Séquence 2	Séance 1
GS	TRACE ÉCRITE	

	Quel est l'objet le plus lourd ?
	Le tube de colle est plus lourd que la paire de ciseaux.

	Les deux paires de ciseaux ont la même masse.